COMBIEN Y'A-T-IL DE CARRES ?

Prénom :

date :

2 Compte et écris le nombre de carrés pour chaque figure.
Pour t'aider à les compter tu peux les tracer en couleur ou les colorier.

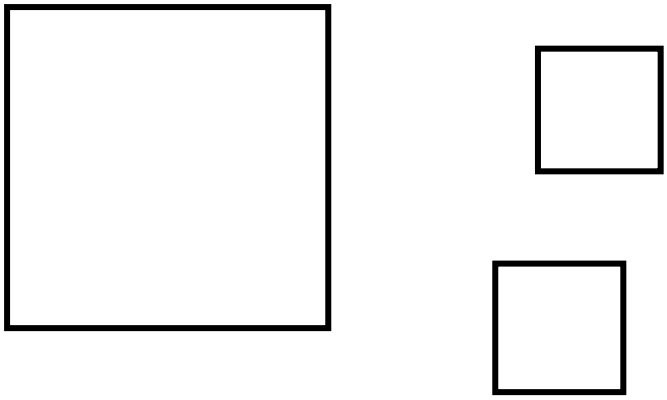

Il y a ..... carrés.

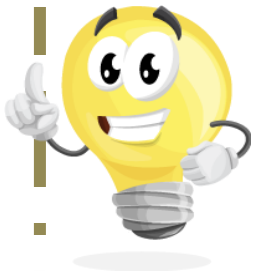

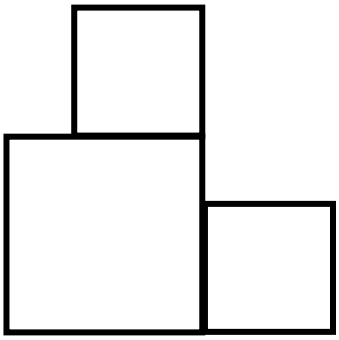

Il y a ..... carrés.

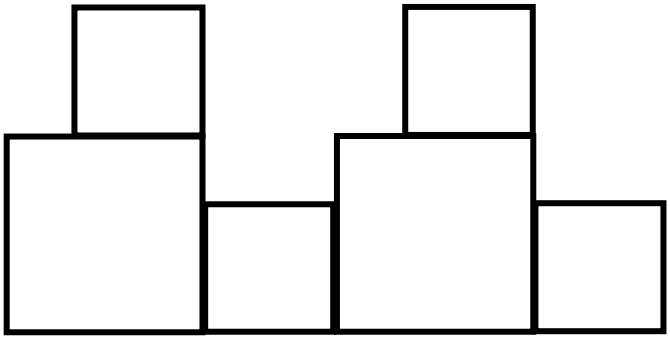

Il y a ..... carrés.

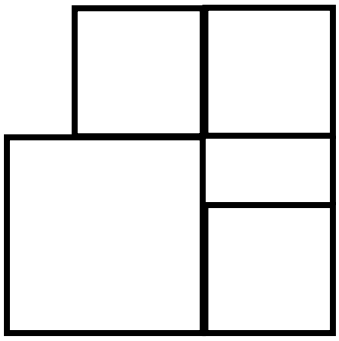

Il y a ..... carrés.

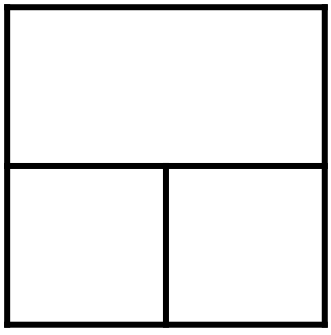

Il y a ..... carrés.

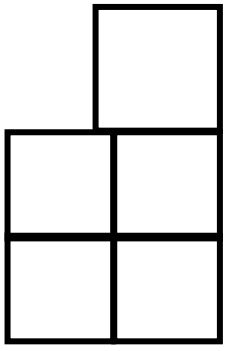

Il y a ..... carrés.

https://www.logicieleducatif.fr

COMBIEN Y'A-T-IL DE CARRES ?

Correction

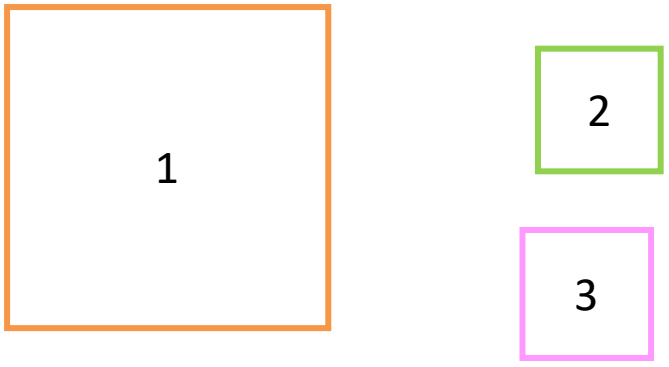

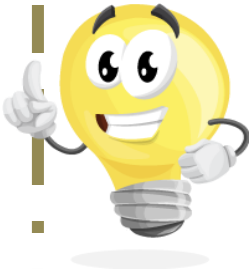

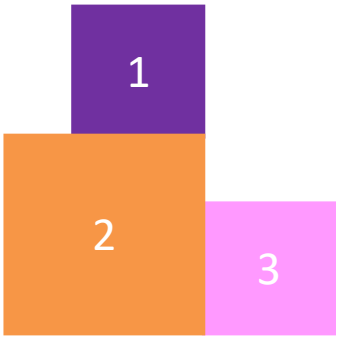

2 Compte et écris le nombre de carrés pour chaque figure.
Pour t'aider à les compter tu peux les tracer en couleur ou les colorier.

Il y a 3 carrés.

Il y a 3 carrés.

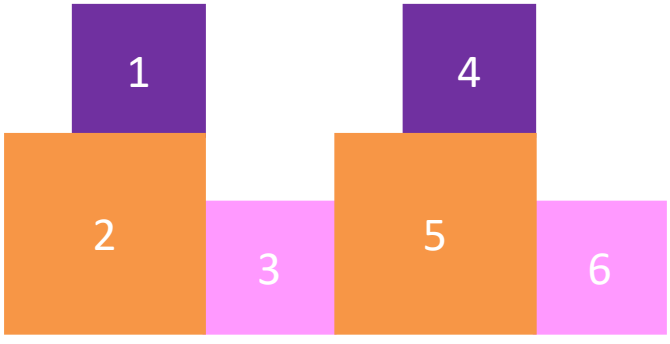

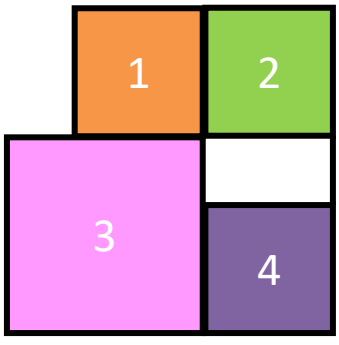

Il y a 6 carrés.

Il y a 4 carrés.

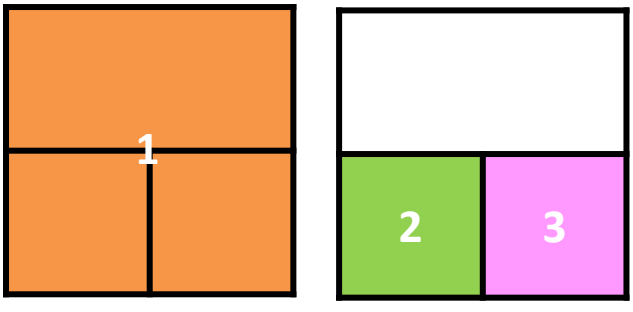

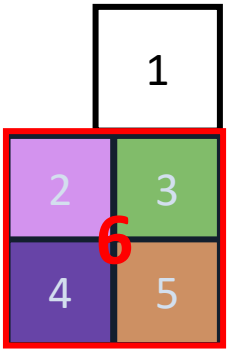

Il y a 3 carrés.

Il y a 6 carrés.

https://www.logicieleducatif.fr